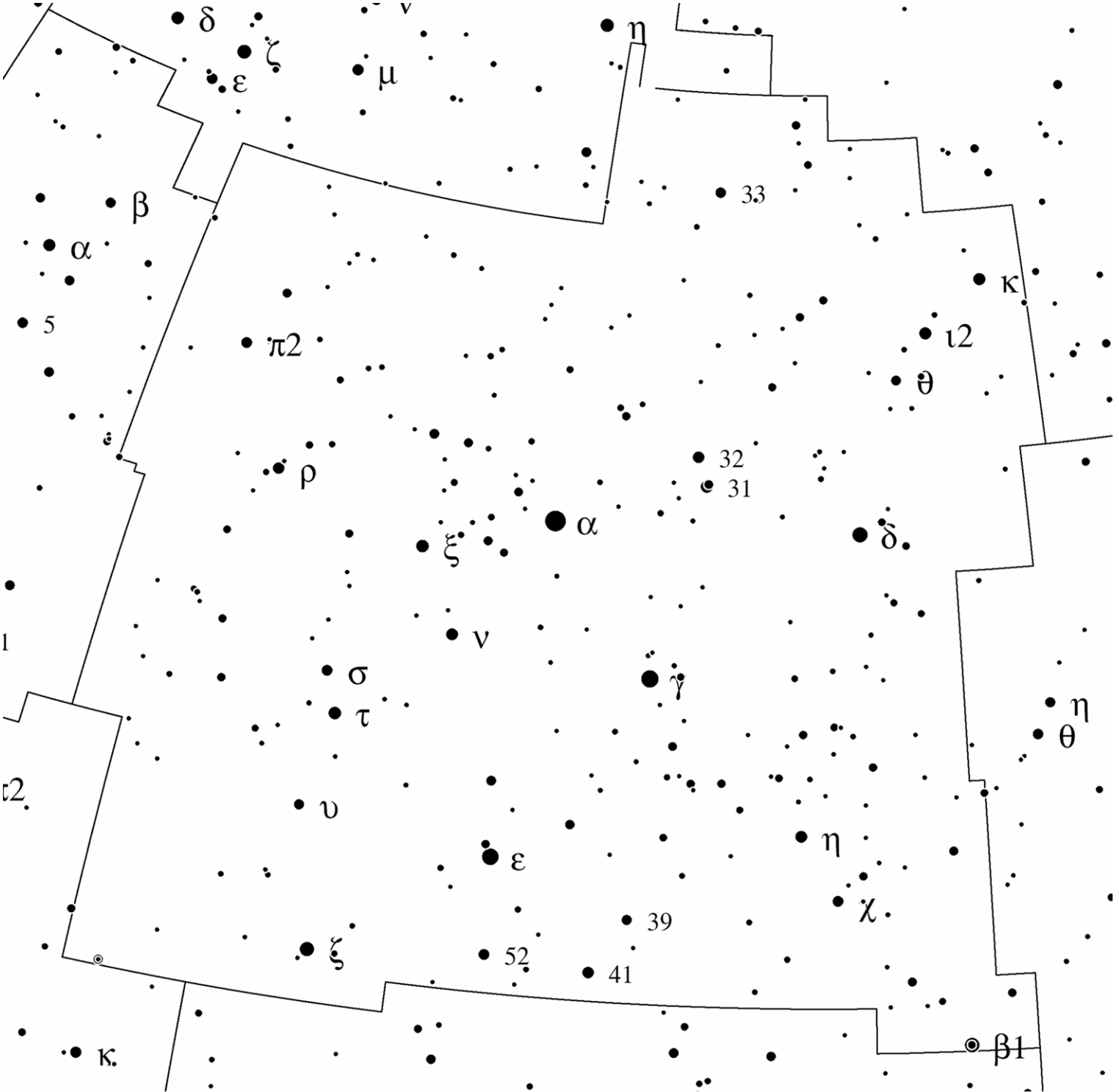

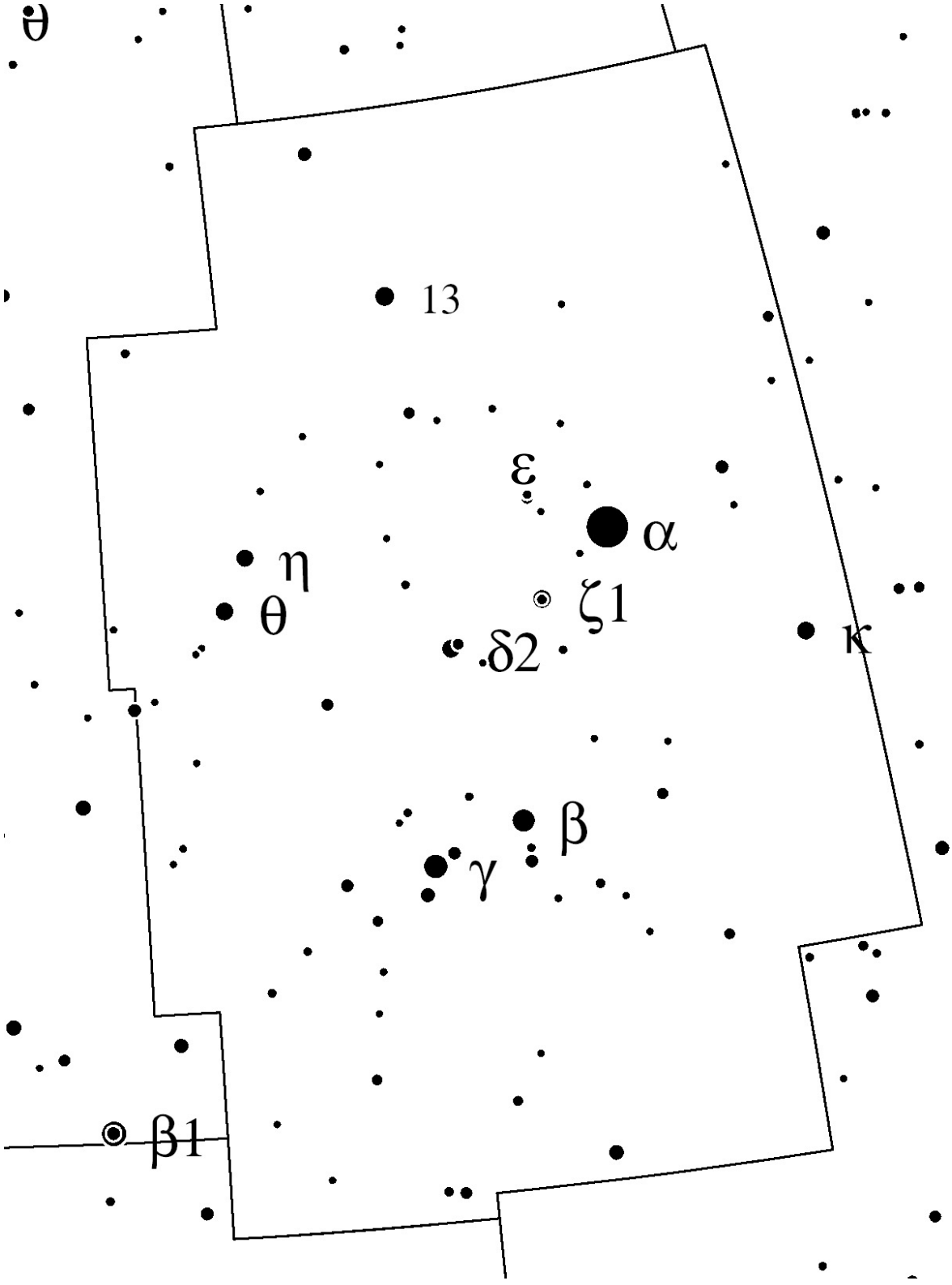

Schwan

α–γ–η–ξ–β1

ζ–ε–γ–δ–θ

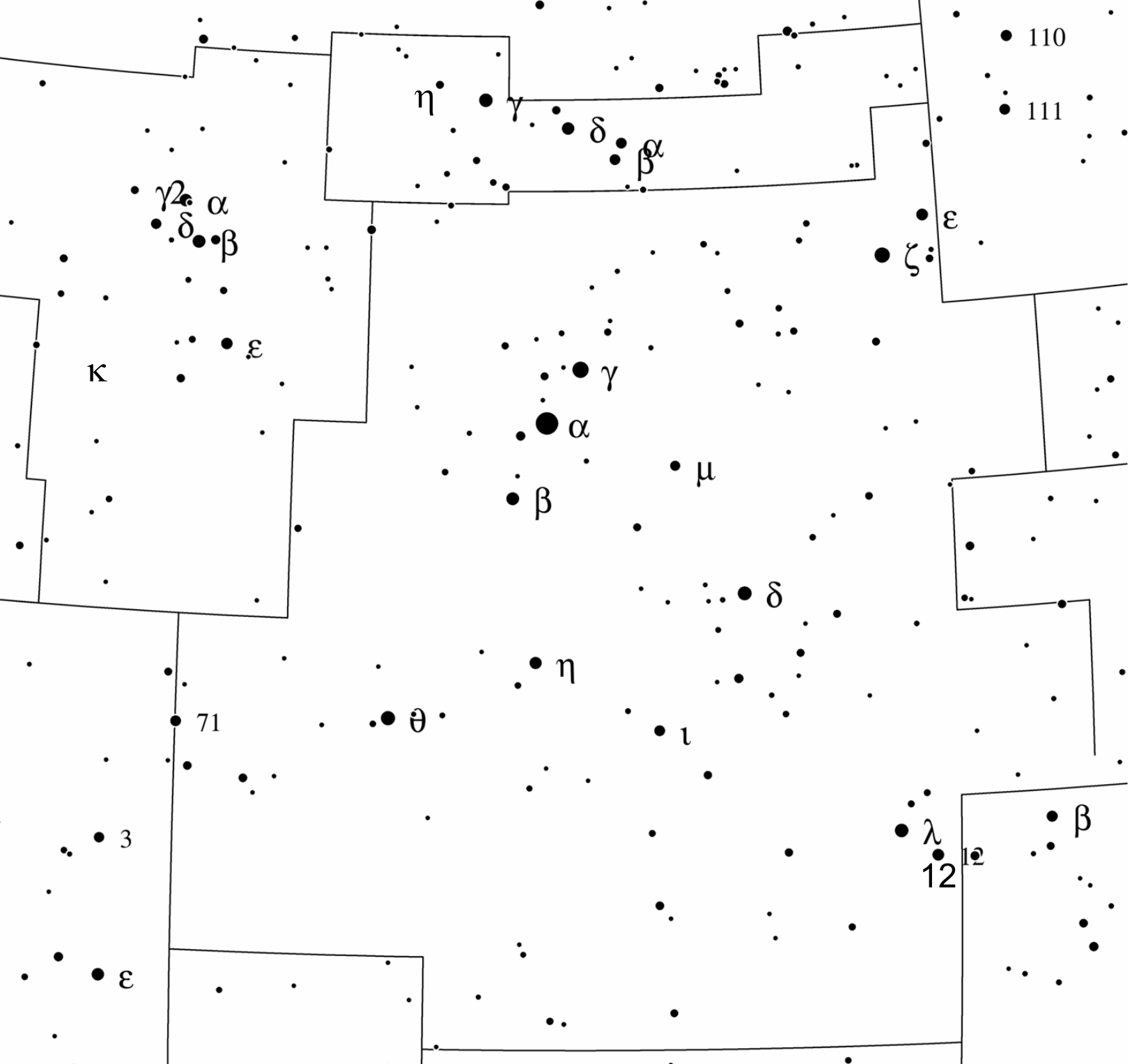

Leier

α–ε–ζ1–β–γ–δ2–ζ1

Adler

γ–α–β
β–μ–ζ–δ–η–θ–μ
δ–λ–12

Pfeil

η–γ–δ–α
δ–β

Delphin

γ2–α–β–δ–γ2
β–ε–κ

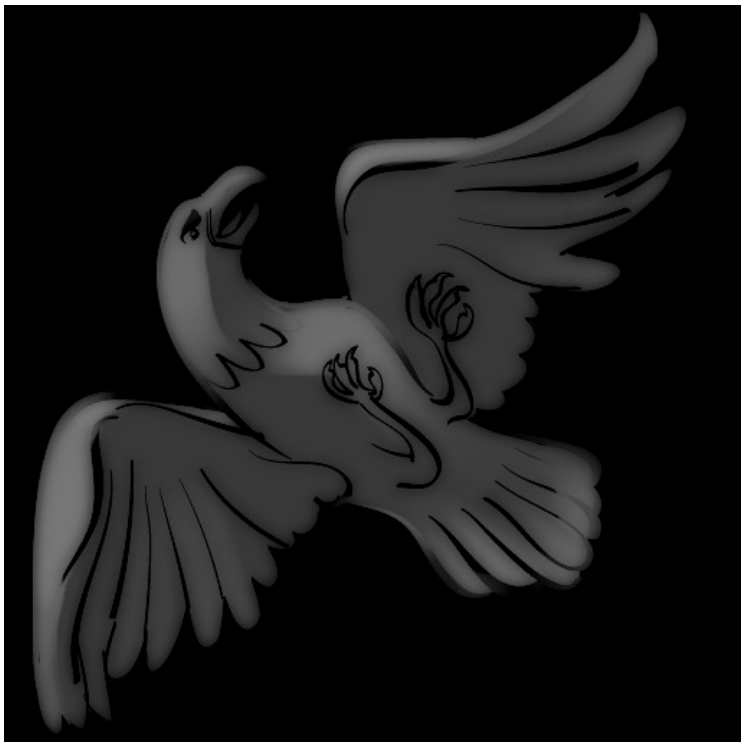

Skizziere in den drei großformatigen Sternkarten, wie man sich die Sternbilder dort vorzustellen hat!

Adler

Delphin

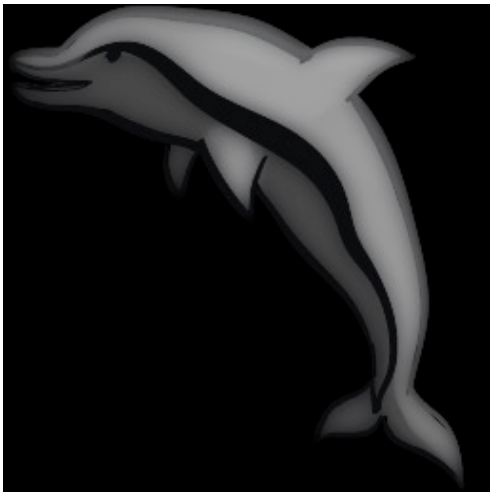

Pfeil

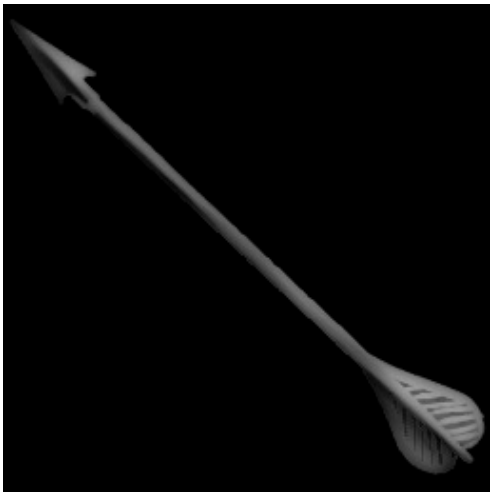

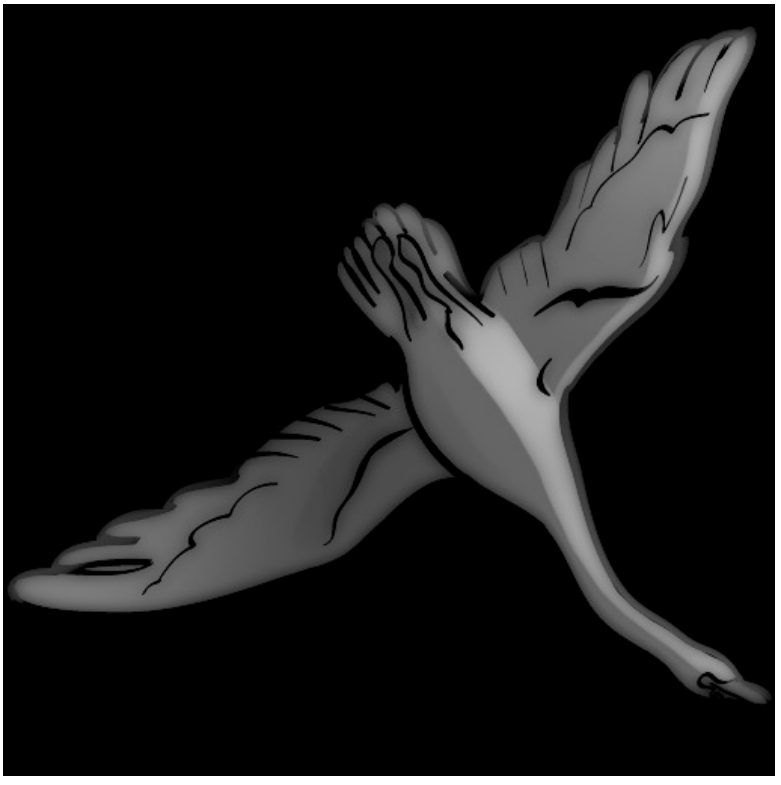

Schwan

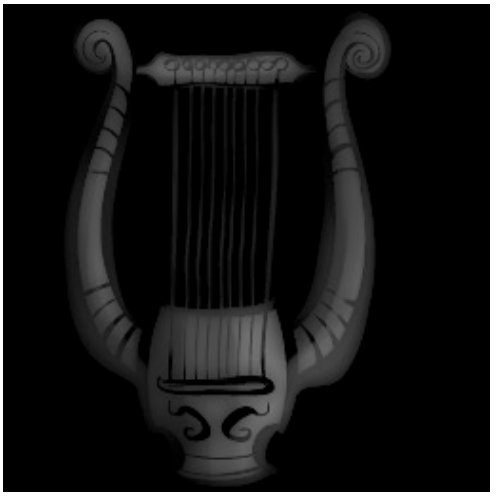

Leier

Sternbilder-Puzzle

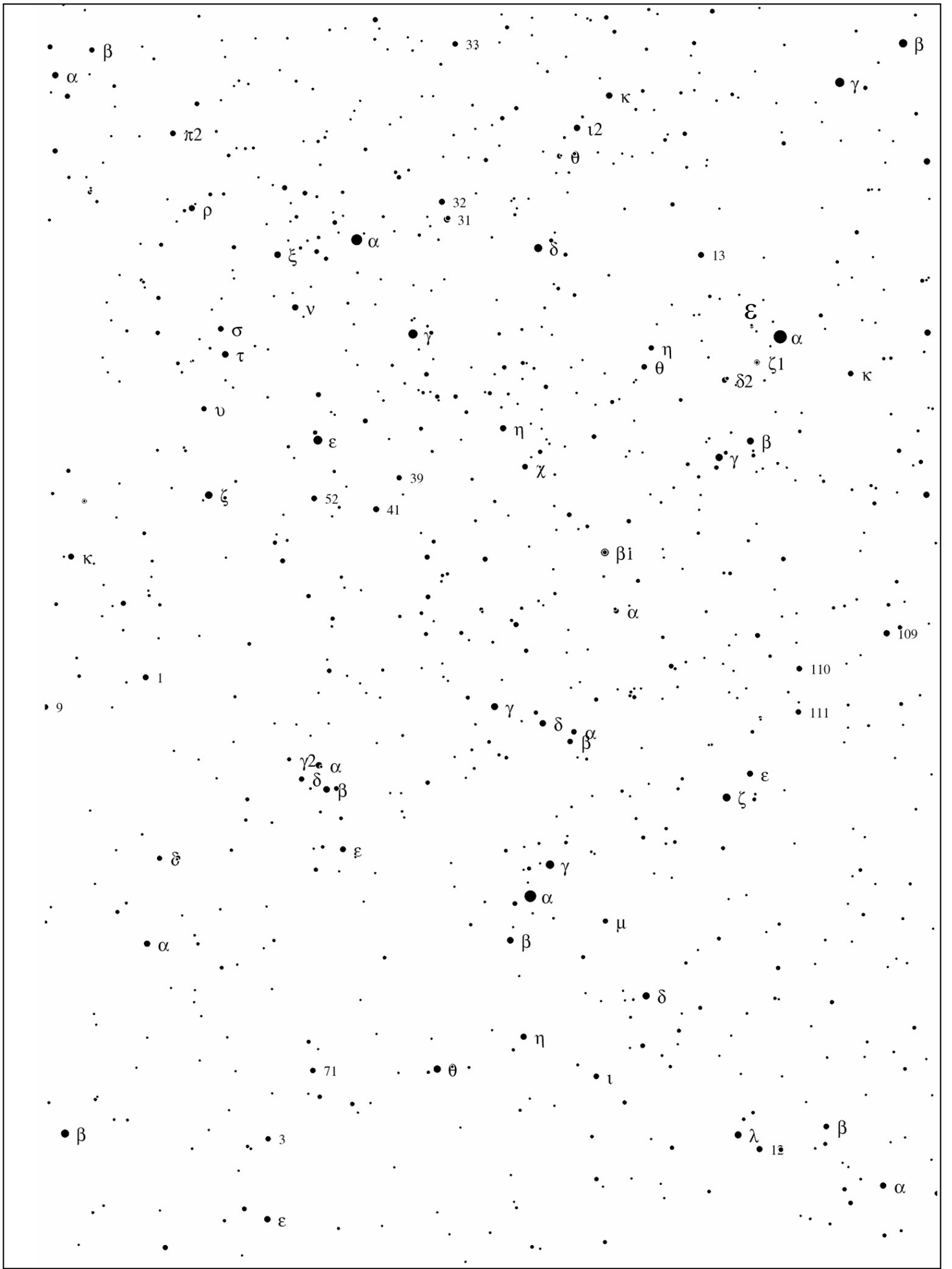

Finde die Sternbilder und trage ihre Skelettkarten (Linien) in die Sternkarte ein!
Zeichne später zusätzlich noch den Verlauf und die Helligkeit der Milchstraße ein.

Milchstraße-Vorlage für das Puzzle

Versuche, den hier gezeigten Verlauf der Milchstraße in deine große Sternkarte (vorige Seite) einzutragen. Arbeite dabei „negativ“: Je heller eine Stelle der Milchstraße erscheint, desto *dunkler* zeichnest Du diesen Fleck in Deiner Sternkarte.